NOME _____

IDADE _____ ESCOLA _____

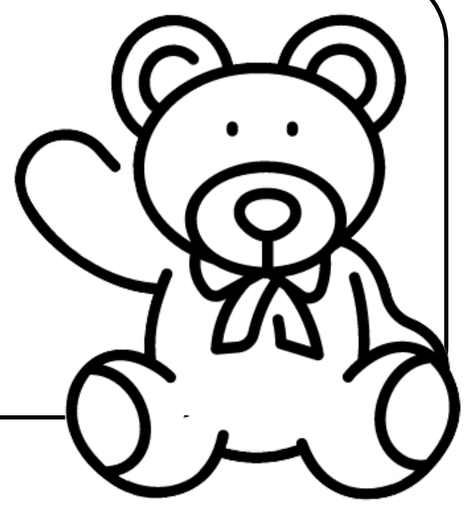

ATIVIDADES PRÉ-ESCOLAR

5- Nos ajude a contar quantas maçãs estão com bichinhos e quantas não estão. Em seguida, escreva o resultado nos quadros abaixo.

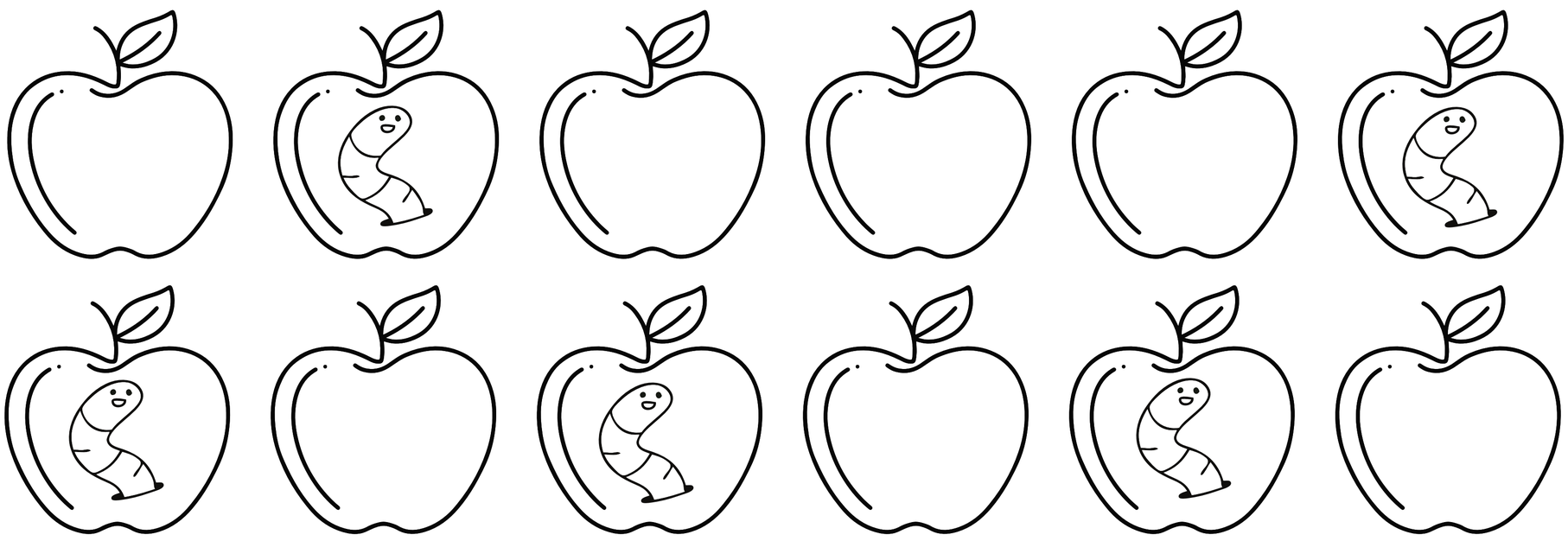

RESULTADO

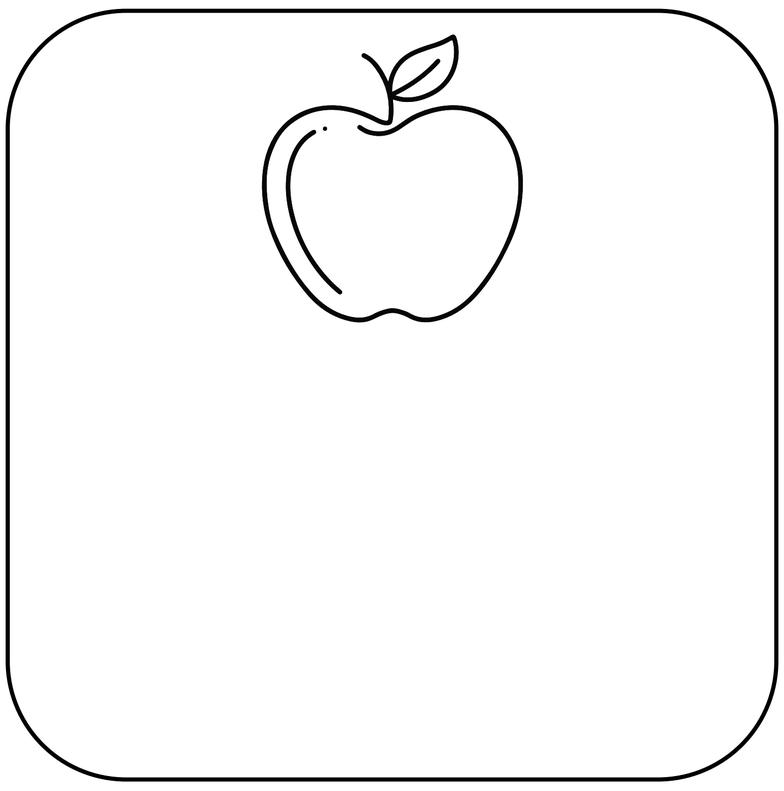

RESULTADO

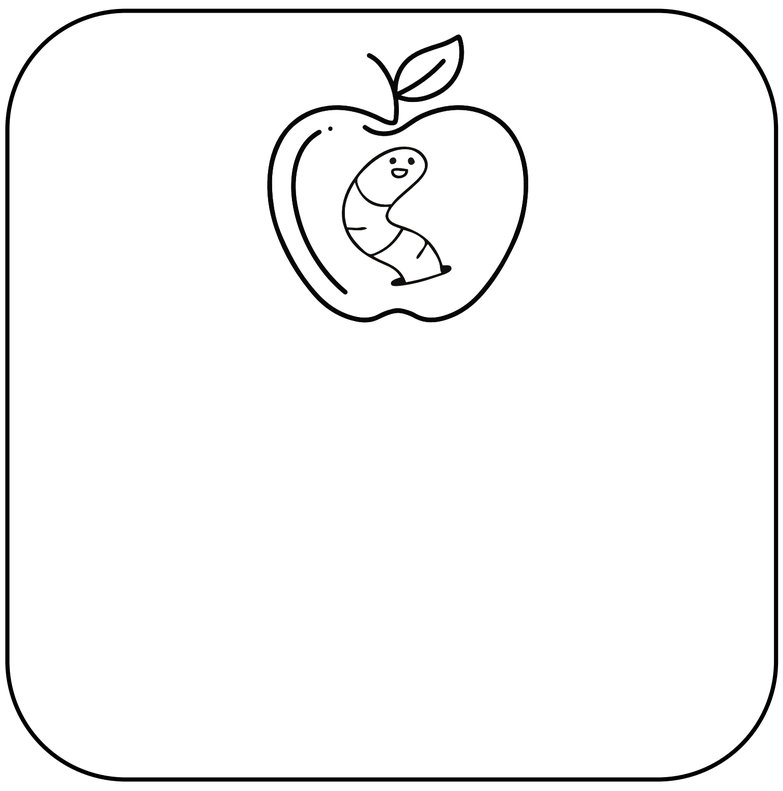

TOY+TOY